✱Symbole = Chiffre✱

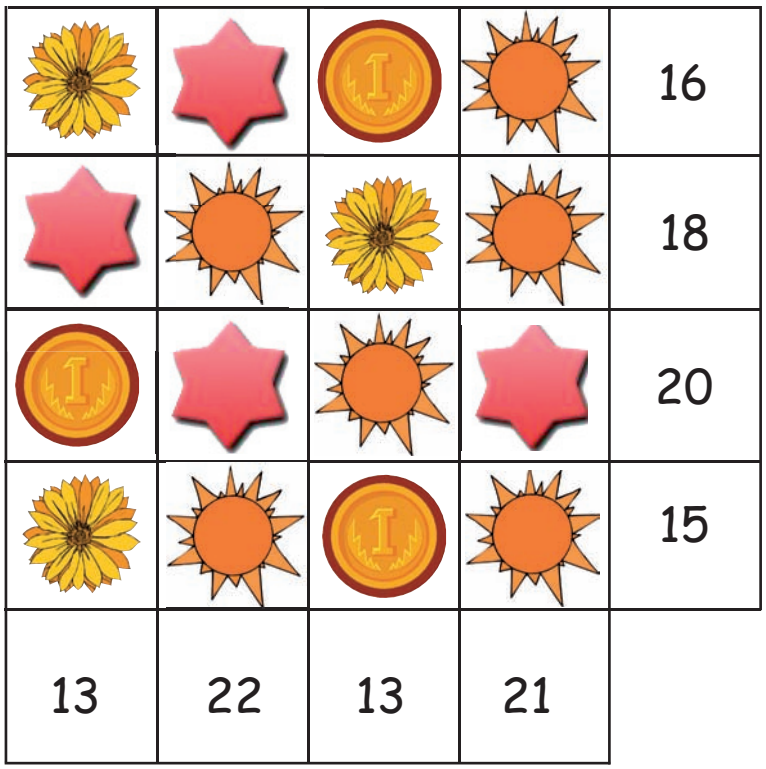

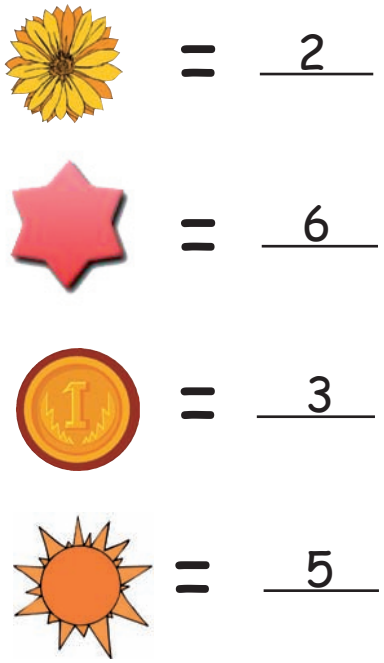

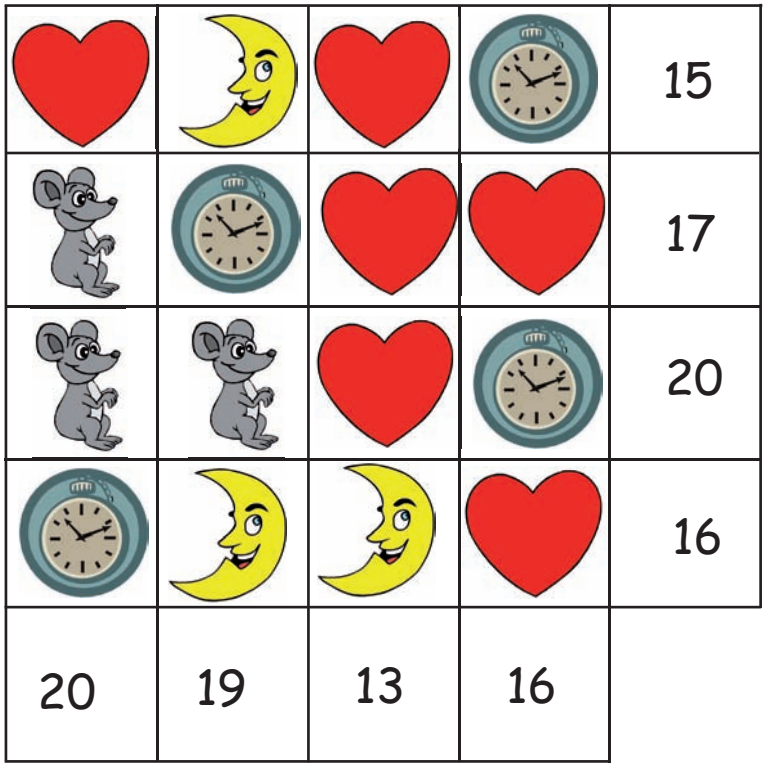

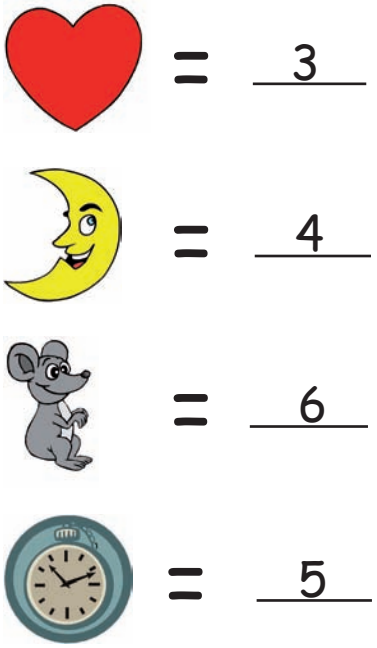

Devine quel chiffre est caché derrière chaque symbole (un symbole = un chiffre).
Assure-toi que la somme totale de chaque ligne est correcte.

JI © Aduis

Les solutions ainsi + de 1000 feuilles pédagogiques différentes sont à télécharger gratuitement sur notre site : **www.aduis.com**. Jetez-y un coup d'œil !